Olimpiada Mexicana de Matemáticas

Educación Básica

Ciudad de México

2019–2020

2do entrenamiento

En los siguientes problemas tenemos que las líneas que están pintadas del mismo color son **paralelas**. Marcamos los ángulos con letras.

Problemas

1.

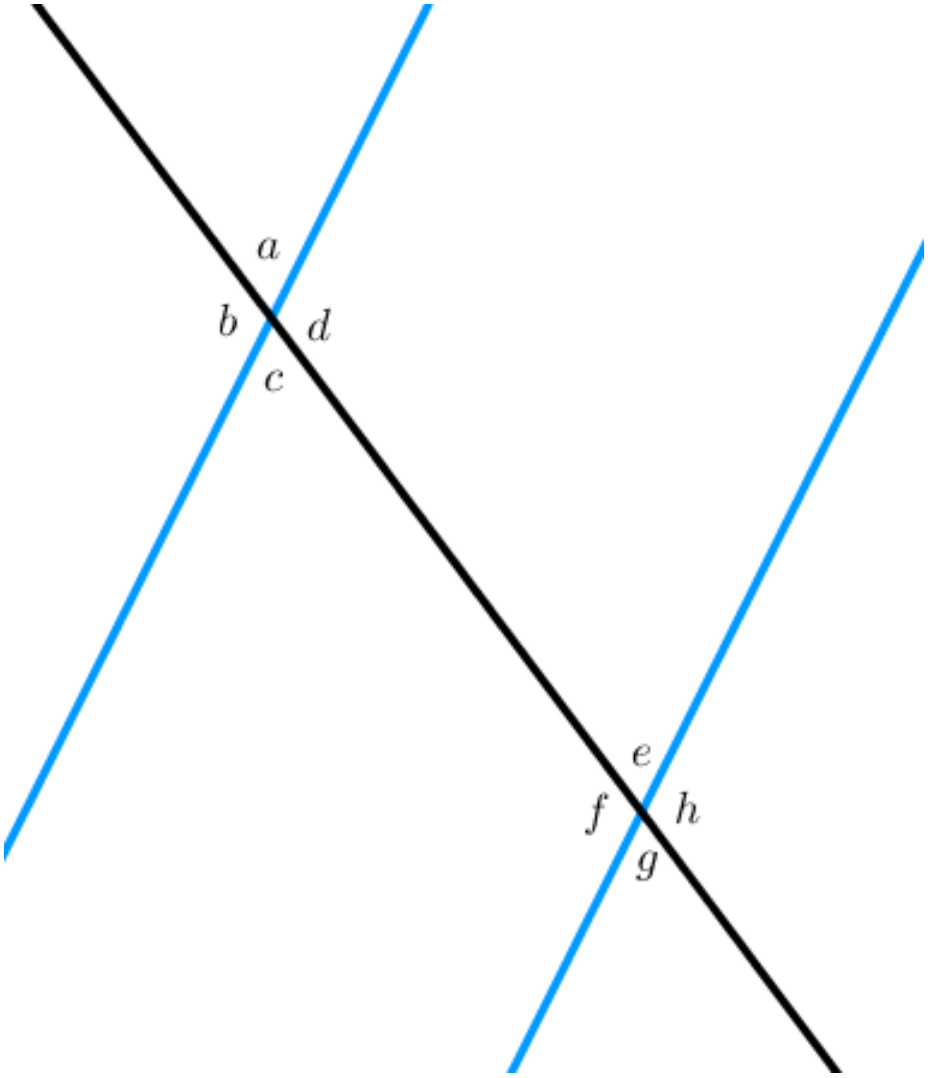

En la figura, encuentra cuáles ángulos son iguales a: a, b, c, d, e, f, g y h.

2.

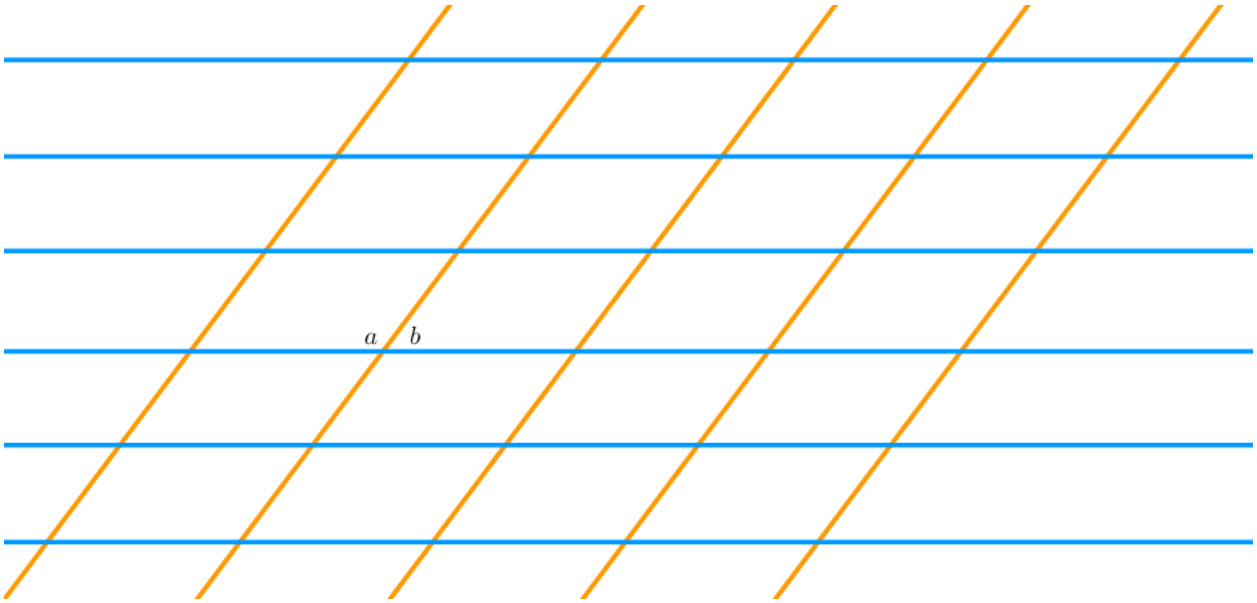

Dados los ángulos a y b marcados en la figura, encuentra todos los ángulos que sean iguales a a o a b.

3.

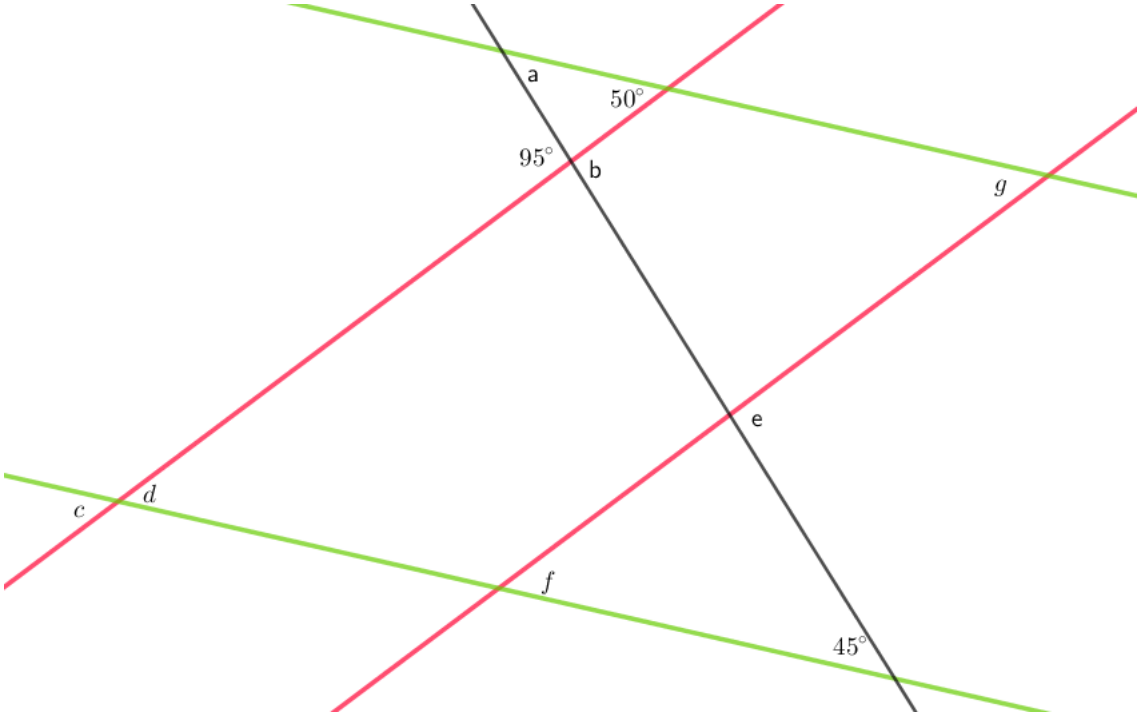

Dados los ángulos marcados en la figura, encuentra los ángulos a, b, c, d, e, f y g